www.talamidi.com تم تحميل هذا الملف من موقع تلاميذي

Chapitre 9

Géométrie dans l'espace

I — Vocabulaire des solides

1. Sommets et arêtes

Définitions

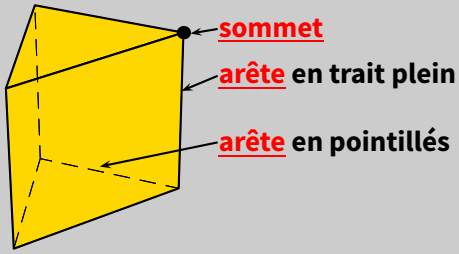

On considère le solide ci-dessous :

- ⋆ **On compte les sommets : il y en a 6, dont 1 non visible.**
- ⋆ **On compte les arêtes : il y en a 9 (soit 6 visible, en traits pleins, et 3 non visibles, en pointillés).**

■ **Exercice 1 (sur ce TD) :** Pour chaque solide, indique le nombre total d'arêtes et de sommets :

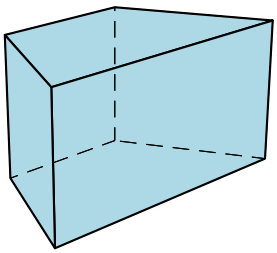 Nombre de sommets : ..... Nombre d'arêtes :	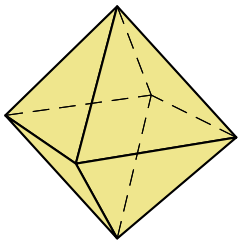 Nombre de sommets : ..... Nombre d'arêtes :	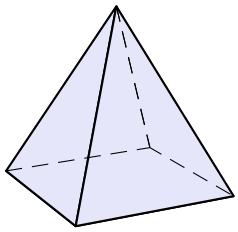 Nombre de sommets : ..... Nombre d'arêtes : .....
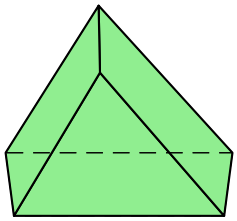 Nombre de sommets : ..... Nombre d'arêtes :	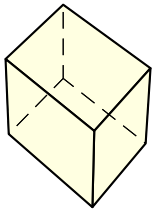 Nombre de sommets : ..... Nombre d'arêtes :	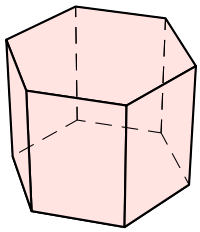 Nombre de sommets : ..... Nombre d'arêtes : .....
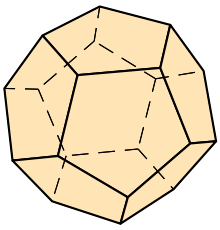 Nombre de sommets : ..... Nombre d'arêtes :	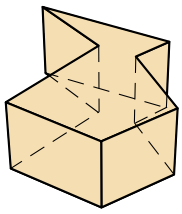 Nombre de sommets : ..... Nombre d'arêtes :	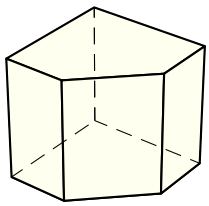 Nombre de sommets : ..... Nombre d'arêtes : .....

www.talamidi.com تم تحميل هذا الملف من موقع تلاميذي

2. Faces

Définition

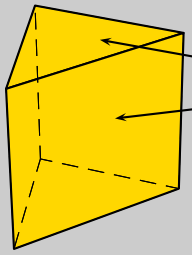

On considère le solide ci-contre.

Ce solide comporte 5 faces :
- ⋆ **2 triangles ;**
- ⋆ **3 rectangles.**

■ **Exercice 2 (sur ce TD) :** Pour les solides suivants, indique le nombre total de faces et leur nature (triangle, rectangle, quadrilatère quelconque, etc.) :

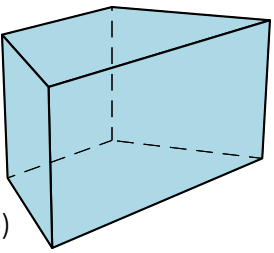 (a) Ce solide a …… faces : • …… …… • …… ……	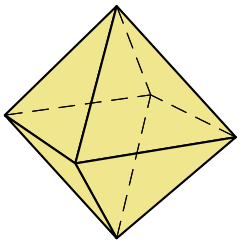 (b) Ce solide a …… faces : • …… ……	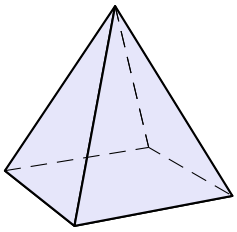 (c) Ce solide a …… faces : • …… …… • …… ……
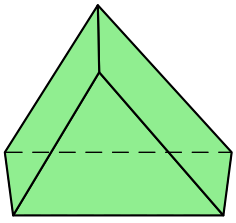 (d) Ce solide a …… faces : • …… …… • …… ……	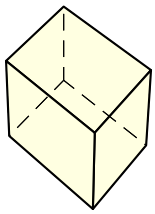 (e) Ce solide a …… faces : • …… ……	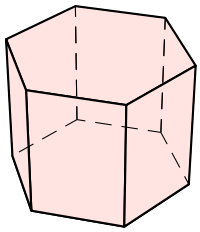 (f) Ce solide a …… faces : • …… …… • …… ……
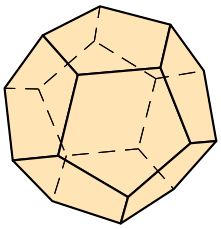 (g) Ce solide a …… faces : • …… ……	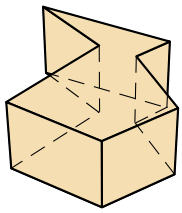 (h) Ce solide a …… faces : • …… …… • …… ……	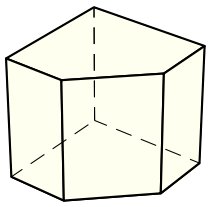 (i) Ce solide a …… faces : • …… …… • …… ……

Les figures (a), (d), (e), (f), (h) et (i) de l'exercice 2 sont des *prismes droits* (voir paragraphe suivant).

www.talamidi.com تم تحميل هذا الملف من موقع تلاميذي

II — Prisme droit

Définitions

Un prisme droit est un solide dont :

- ⋆ **deux faces sont des polygones superposables et parallèles : on les appelle bases.**
- ⋆ **les autres faces sont des rectangles : on les appelle faces latérales.**

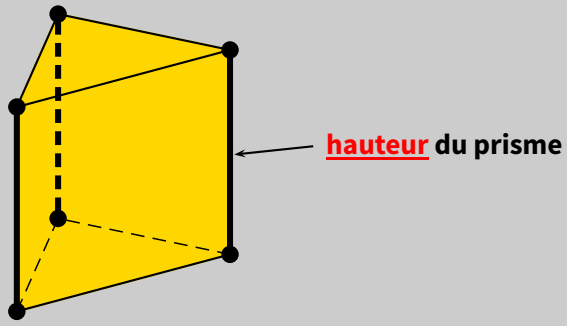

On considère le prisme à base triangulaire ci-contre.

Les arêtes latérales qui joignent les deux bases (dessinées en gras) ont la même longueur.

Cette longueur commune est appelée hauteur du prisme.

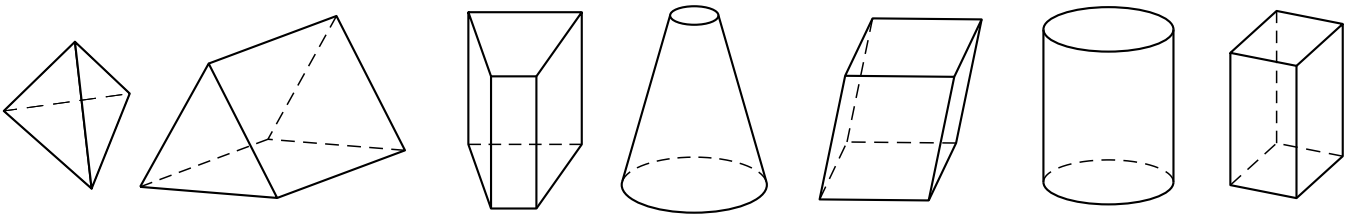

■ **Exercice 3 (sur ce TD) :** Entoure les lettres des solides qui sont des prismes droit. Puis, colorie en rouge les deux bases de chaque solide entouré :

a. b. c. d. e. f. g.

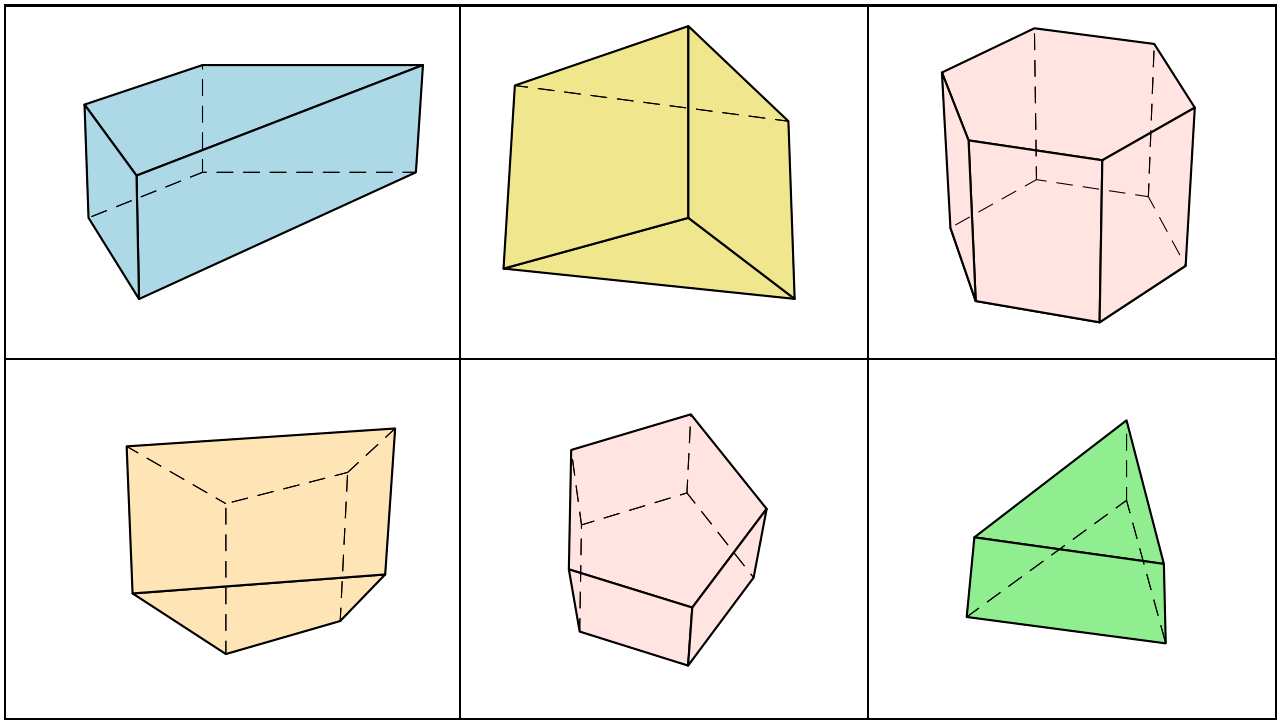

■ **Exercice 4 (sur ce TD) :** Pour chacun des prismes ci-dessous, repasse en couleur une hauteur visible :

www.talamidi.com تم تحميل هذا الملف من موقع تلاميذي

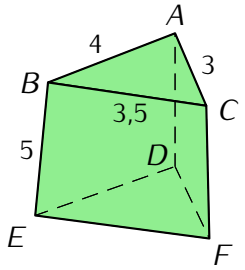

■ **Exercice 5 (sur ce TD) :** On considère le prisme droit $ABCDEF$ ci-contre, qui n'est pas en vraie grandeur. *Les longueurs sont données en centimètres.*

1. Colorie en rouge ses bases.
2. Repasse en bleu ses hauteurs.
3. Indique la longueur de chacune de ses arêtes :

$AB = \dots\dots\dots$ $BC = \dots\dots\dots$ $AC = \dots\dots\dots$

$BE = \dots\dots\dots$ $AD = \dots\dots\dots$ $CF = \dots\dots\dots$

$FD = \dots\dots\dots$ $FE = \dots\dots\dots$ $ED = \dots\dots\dots$

III — Cylindre de révolution

Définitions

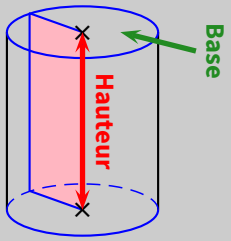

Un cylindre de révolution est le solide obtenu en faisant effectuer à un rectangle un tour autour d'un de ses côtés. Un cylindre de révolution est formé :

- ⋆ **De faces parallèles qui sont des disques de même rayon : ce sont les bases.**
- ⋆ **D'une surface courbe appelée la face latérale.**

La hauteur d'un cylindre de révolution est la longueur du segment joignant les centres des bases.

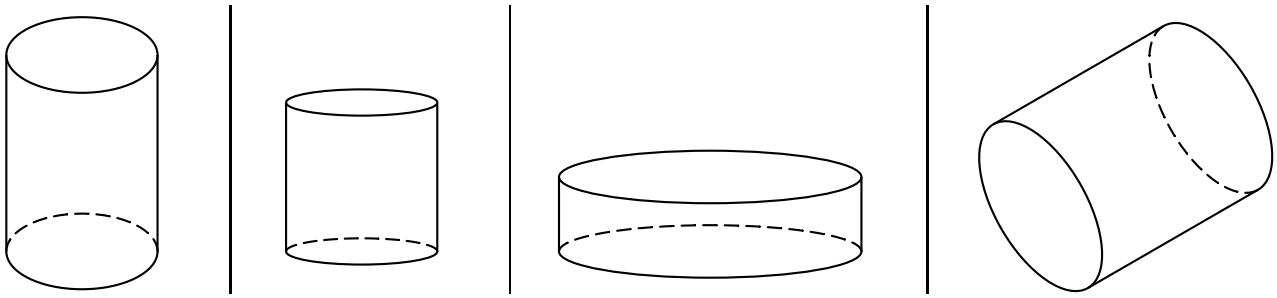

■ **Exercice 6 (sur ce TD) :** Pour chaque cylindre, colorie la base visible en rouge et repasse en bleu sa hauteur :

IV — Perspective cavalière

Définition

La perspective cavalière est une manière de représenter les objets de l'espace par le dessin, sur le plan (le cahier par exemple). En perspective cavalière, les angles droits et les longueurs ne sont en général pas conservés. Dans une telle représentation :

- ⋆ **les segments parallèles et de même longueur sur le solide restent parallèles et de même longueur sur le dessin,**
- ⋆ **les lignes cachées sont tracées en pointillés,**
- ⋆ **les bases d'un cylindre sont dessinées par deux ellipses (ovales) si elles ne sont pas de face.**

Remarque

Certains solides des pages précédentes ont été représentés en perspective cavalière, mais pas tous. Saurais-tu retrouver lesquels (indique la page et le numéro du solide sur cette page) ?

. . . . . .

. . . . . .

. . . . . .

www.talamidi.com تم تحميل هذا الملف من موقع تلاميذي

Exemple :

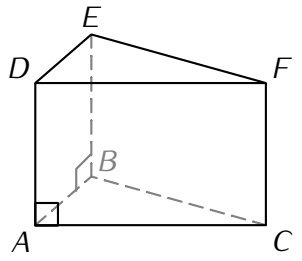

Ci-contre, on a la représentation en perspective cavalière *d'un prisme droit à base triangulaire.*

Les bases *sont les* triangles ABC *et* DEF.

Les faces latérales $ADFC$, $ADEB$ *et* $BEFC$ *sont des* rectangles.

La figure étant représentée en perspective cavalière, les arêtes parallèles en réalité le sont également sur la figure.

Par exemple :

- ⋆ (DE) *et* (AB) *sont parallèles en réalité (ce sont les côtés opposés d'un rectangle), donc aussi sur la figure.*
- ⋆ (EB) *et* (FC) *sont parallèles en réalité (ce sont les côtés opposés d'un rectangle), donc aussi sur la figure.*

En revanche, la plupart des angles sont « déformés », par exemple l'angle $\widehat{EBA}$ *est un angle droit en réalité (car* $EBAD$ *est un rectangle), mais ce n'est pas le cas sur la figure. L'angle* $\widehat{DAC}$ *est un angle droit en réalité, et il semble aussi droit sur la figure !*

■ **Exercice 7 (sur ce TD) :** Sachant que les solides suivants sont des prismes droits (le dernier est un cube), code les angles indiqués par ⊾ si c'est un angle droit ou marque-les par ∡ sinon :

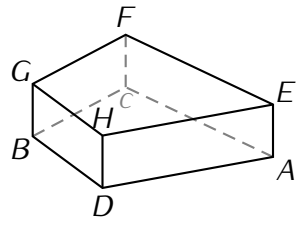

$\widehat{HDA}$, $\widehat{FEH}$, $\widehat{FCA}$ et $\widehat{BDH}$.

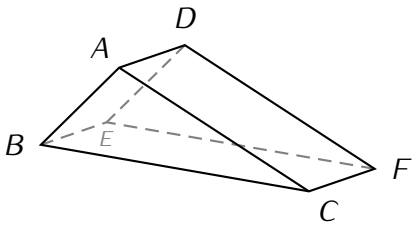

$\widehat{EFC}$, $\widehat{ABC}$ et $\widehat{EDA}$.

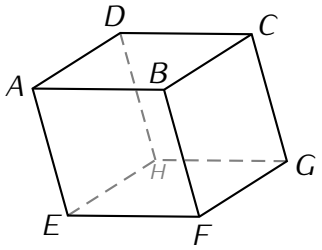

$\widehat{ADH}$, $\widehat{GFE}$, $\widehat{BCG}$ et $\widehat{BAE}$.

■ **Exercice 8 (sur ce TD) :** Pour chaque solide, repasse en couleur la (les) droite(s) parallèle(s) à la droite indiquée ($ABCDEF$ est un prisme droit à base triangulaire) :

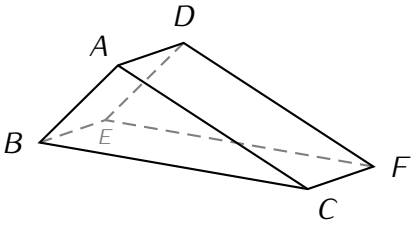

Droite parallèle à (AB).

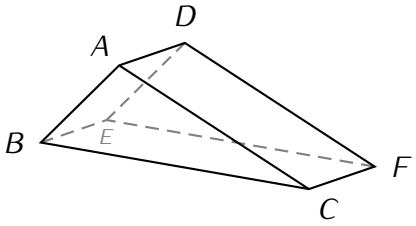

Droites parallèles à (EB).

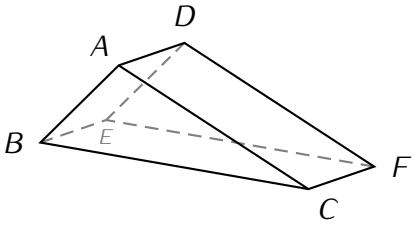

Droite parallèle à (FE).

■ **Exercice 9 (sur ce TD) :** Pour chaque solide, repasse en couleur la (les) droite(s) parallèle(s) à la droite indiquée ($ADBCEHGF$ est un prisme droit de bases $ADBC$ et $EHGF$) :

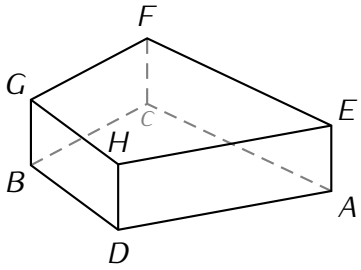

Droite parallèle à (AD).

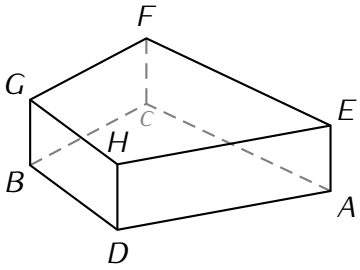

Droite parallèle à (GF).

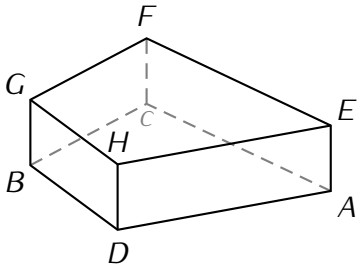

Droites parallèles à (HD).

www.talamidi.com تم تحميل هذا الملف من موقع تلاميذي

V — Volumes

Règle 1

La formule permettant de calculer le volume d'un prisme droit ou d'un cylindre est la même :

$\mathscr{V}_{\text{prisme droit}} = \mathscr{A}_{\text{base}} \times \text{hauteur}$ et $\mathscr{V}_{\text{cylindre}} = \mathscr{A}_{\text{base}} \times \text{hauteur}$.

Remarque

On rappelle que l'aire d'un disque de rayon R est donnée par la formule $\mathscr{A}_{\text{disque}} = \pi \times R^2$.

Exemples (CALCULER LE VOLUME D'UN PRISME OU D'UN CYLINDRE) *: Pour calculer le volume d'un prisme ou d'un cylindre on utilise la formule $\mathscr{V} = \mathscr{B} \times h$, où $\mathscr{B}$ est l'aire de la base et h la longueur de la hauteur.*

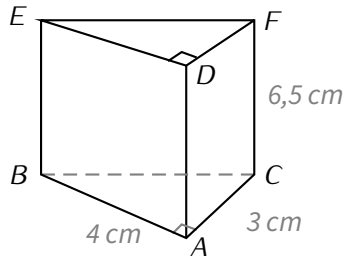

$ABCDEF$ est un prisme tel que :
- *ABC est triangle rectangle en A,*
- *$AD = 6{,}5$ cm.*

Aire de la base :

$$\mathscr{A}_{ABC} = \frac{3 \times 4}{2}$$

$$\mathscr{A}_{ABC} = 6 \text{ cm}^2$$

Volume du prisme $ABCDEF$:

$$\mathscr{V}_{ABCDEF} = 6 \times 6{,}5$$

aire de la base

hauteur

$$\mathscr{V}_{ABCDEF} = 39 \text{ cm}^3.$$

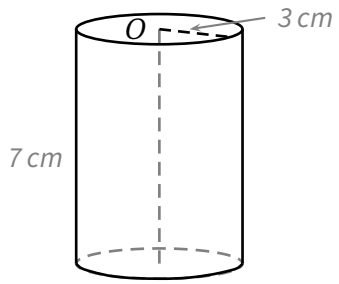

Aire de la base :

$$\mathscr{A}_{base} = \pi \times 3 \times 3$$

$$\mathscr{A}_{base} = 9\pi \text{ cm}^2$$

on n'arrondit pas !

Volume de ce cylindre :

$$\mathscr{V}_{cylindre} = 9\pi \times 7$$

aire de la base

hauteur

$$\mathscr{V}_{cylindre} = 63\pi \text{ cm}^3$$

$$\mathscr{V}_{cylindre} \approx 19\underline{8} \text{ cm}^3.$$

On raisonne avec la valeur exacte, on arrondit à la fin

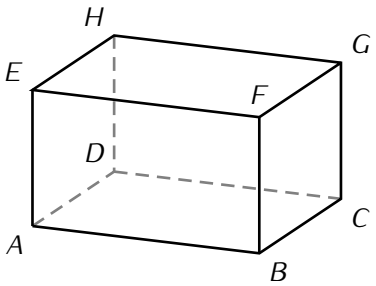

■ **EXERCICE 10 (SUR CE TD) :** Complète les exemples suivants :

$ABCDEFGH$ est un pavé droit tel que :
$AB = 8$ cm ; $BC = 5$ cm et $GC = 3$ cm.

Calcul du volume :

Aire de la base :

$$\mathscr{A}_{ABCD} = \ldots\ldots \times \ldots\ldots = \ldots\ldots \text{ cm}^2$$

Volume de $ABCDEFGH$:

$$\mathscr{V}_{ABCDEFGH} = \ldots\ldots \times 3 = \ldots\ldots \text{ cm}^3.$$

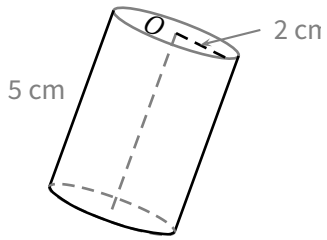

Calcul du volume au cm^3 près :

Aire de la base :

$$\mathscr{A}_{base} = \pi \times \ldots\ldots \times \ldots\ldots = \ldots\ldots \pi \text{ cm}^2$$

Volume de ce cylindre :

$$\mathscr{V}_{cylindre} = \ldots\ldots \pi \times \ldots\ldots$$

$$\mathscr{V}_{cylindre} = \ldots\ldots \pi \text{ cm}^3$$

$$\mathscr{V}_{cylindre} \approx \ldots\ldots \text{ cm}^3.$$

www.talamidi.com تم تحميل هذا الملف من موقع تلاميذي

■ **EXERCICE 11 (DANS TON CAHIER) :** Calcule le volume des solides suivants :

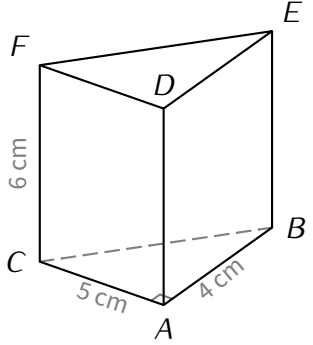

On considère le prisme droit $ABCDEF$ de hauteur 6 cm et de base le triangle ABC rectangle en A tel que $AC = 5$ cm et $AB = 4$ cm :

On considère un cylindre de révolution de hauteur 6 cm et de base un disque de rayon 2 cm :

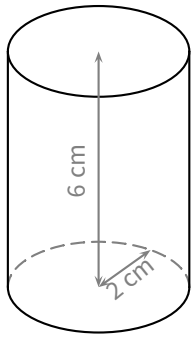

■ **EXERCICE 12 (DANS TON CAHIER) :**

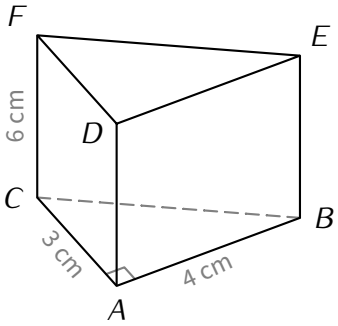

Calcule le volume du prisme droit $ABCDEF$ de hauteur 6 cm et de base le triangle ABC rectangle en A.

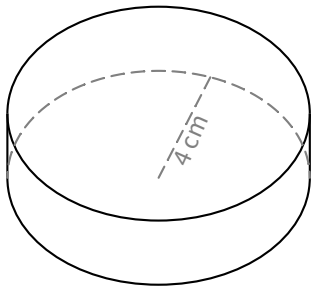

Calcule le volume du cylindre de révolution de hauteur 3 cm et de base le disque de rayon 4 cm :

■ **EXERCICE 13 (DANS TON CAHIER) :**

1. Calcule le volume d'un prisme droit $ABCDEFGH$ de hauteur 8 cm et de base un carré $ABCD$ de 5 cm de côté.
2. Calcule le volume d'un cylindre de révolution de hauteur 10 cm et de base un disque de rayon 7 cm. Donne la valeur exacte, puis la valeur approchée au dixième de cm^3.

VI — Patron

Définition

Un patron d'un solide est un dessin qui permet, après découpage et pliage, de fabriquer ce solide. Chaque face est en vraie grandeur.

1. Patron de prisme

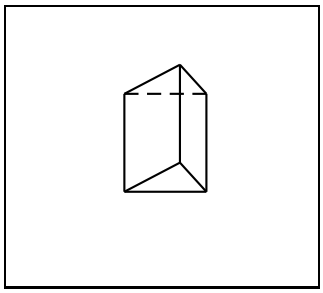

Un prisme droit
(à base triangulaire)

Le même prisme avec son patron
qui se développe

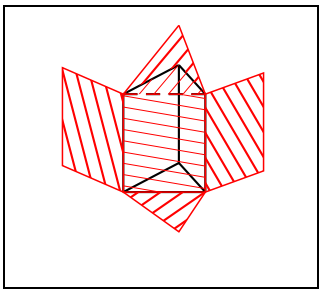

Le patron

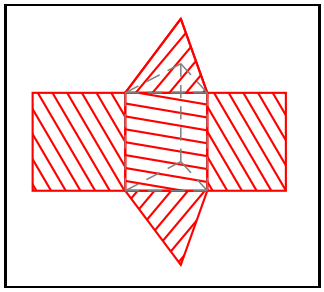

www.talamidi.com تم تحميل هذا الملف من موقع تلاميذي

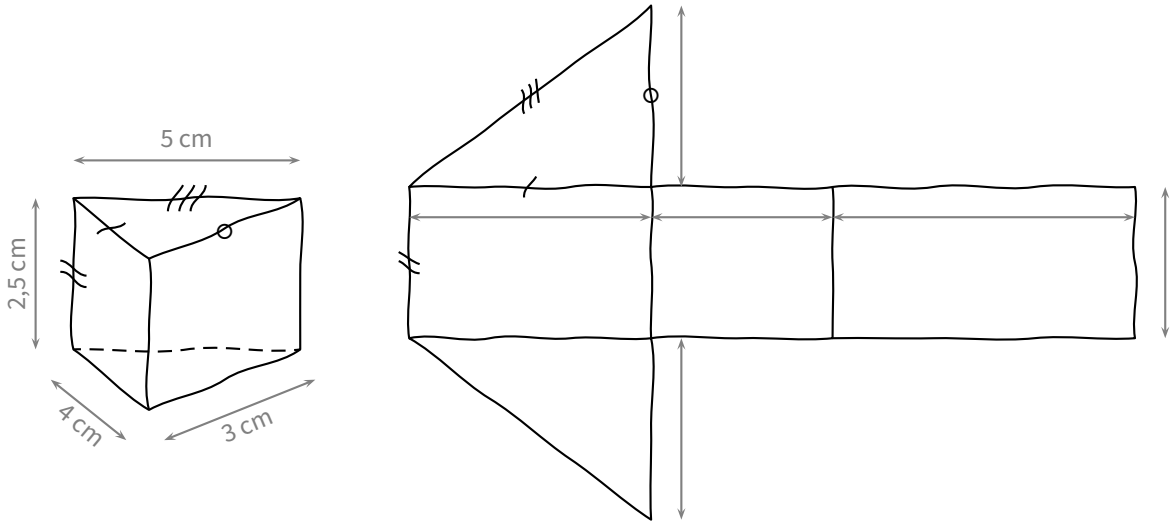

■ **Exercice 14 (sur ce TD) :** Voici un prisme (à gauche) dessiné à main levé. Sur le patron à droite, lui aussi dessiné à main levée, indique les longueurs demandées et code les segments de même longueur :

Règle 2

Pour dessiner le patron d'un prisme droit dont la base est un triangle de côtés 5 cm, 4 cm, 3 cm et de hauteur 2 cm, on procède en 3 étapes :

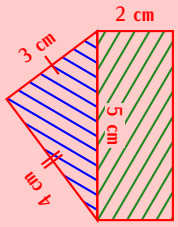

On construit une des bases (triangle), puis on trace une face latérale (rectangle) dont les côtés sont un côté de la base et la hauteur du prisme droit.

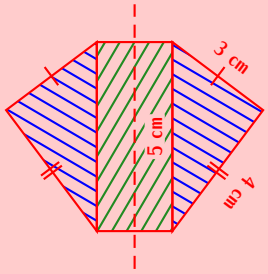

On trace la seconde base, qui est un triangle symétrique au premier par rapport à l'un des axes de symétrie du rectangle.

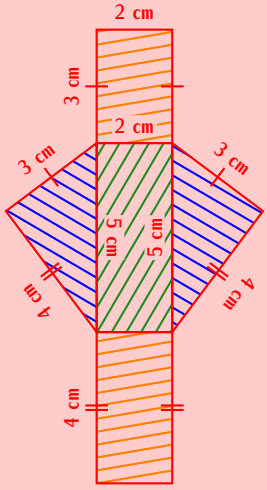

On complète le patron en traçant les deux dernières faces latérales du prisme droit, qui sont des rectangles.

■ **Exercice 15 (dans ton cahier) :**

1. Sur une feuille blanche, réalise le patron ci-dessus.
2. Dessine un patron d'un prisme droit de hauteur 3 cm ayant pour base un triangle ABC rectangle en A tel que $AB = 2{,}5$ cm et $AC = 4$ cm.

www.talamidi.com تم تحميل هذا الملف من موقع تلاميذي

2. Patron de cylindre

Règle 3

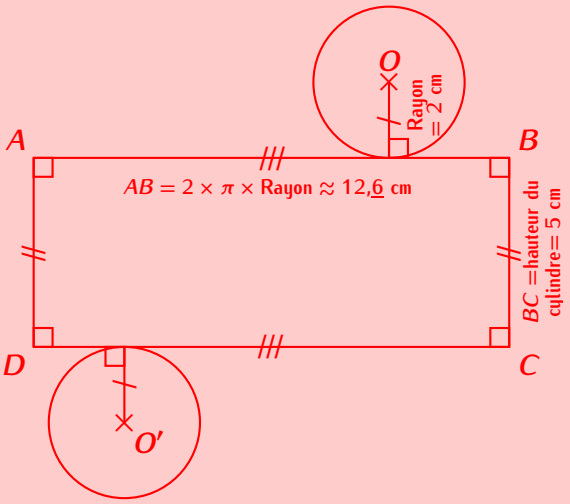

Pour tracer le patron d'un cylindre de révolution de hauteur 5 cm et dont la base est un disque de rayon 2 cm, on procède de la manière suivante :

1. On construit une des bases du cylindre, qui est un disque de rayon 2 cm.
2. On trace la surface latérale du cylindre, qui est un rectangle dont les côtés sont la hauteur du cylindre (facile) et le périmètre du cercle (plus difficile car il faut calculer) qui est d'environ 12,6 cm.
3. On complète le patron en traçant la seconde base, qui est un disque superposable au premier.

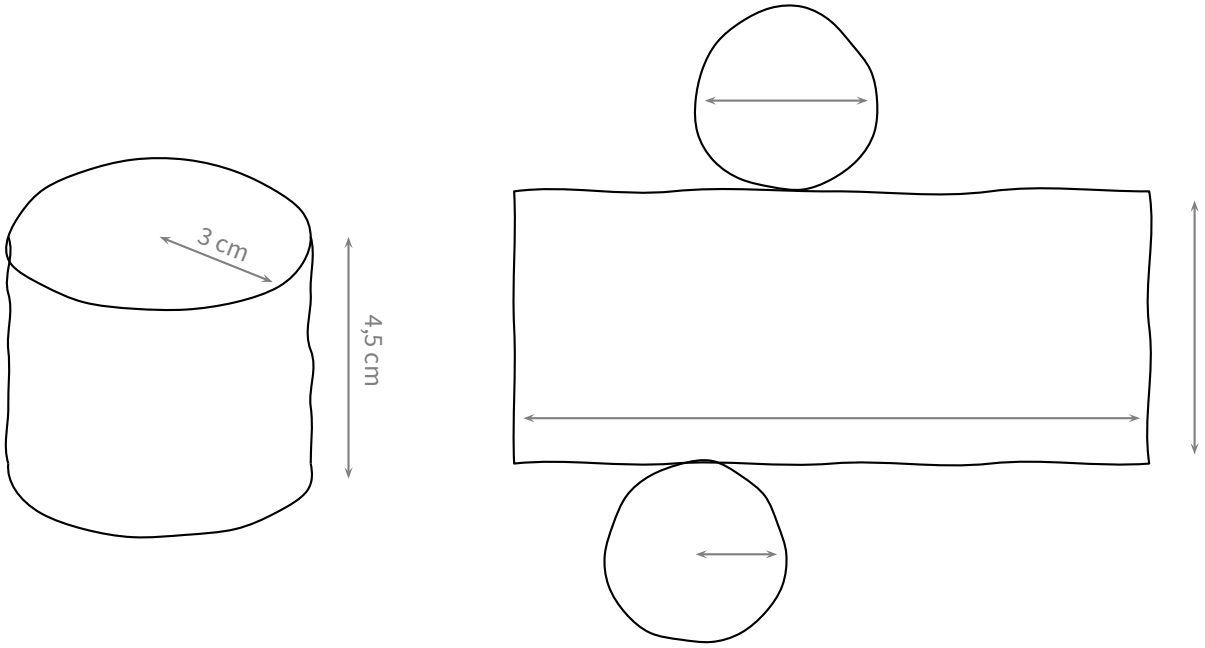

■ **Exercice 16 (sur ce TD) :** Sur le patron ci-dessous, indique les longueurs que tu connais et code les segments de même longueur :

■ **Exercice 17 (dans ton cahier) :** Trace le patron d'un cylindre de révolution de hauteur 6 cm et de base un disque de rayon 2 cm.

www.talamidi.com تم تحميل هذا الملف من موقع تلاميذي

FEUILLE DE RÉVISIONS N° 9

Exercice ① (sur ce TD)

Réduis les fractions suivantes au même dénominateur :

$\frac{6}{5}$ et $\frac{11}{10}$ | $\frac{5}{7}$ et $\frac{7}{8}$ | $\frac{3}{4}$ et $\frac{18}{25}$

Exercice ② (sur ce TD)

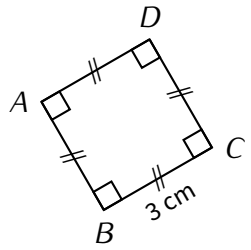

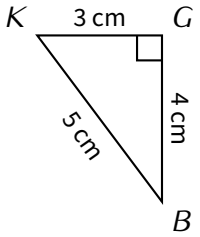

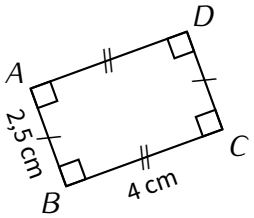

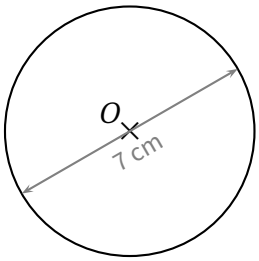

Calcule l'aire des figures suivantes (arrondie au dixième pour le disque) :

Exercice ③ (sur ce TD)

Calcule les expressions suivantes pour la valeur de x donnée :

$A = 3x$ pour $x = 7$ | $B = 6 - 2x$ pour $x = 5$ | $C = x - 11$ pour $x = 31$ | $D = x^2 + 3x - 2$ pour $x = 6$

Exercice ④ (sur ce TD)

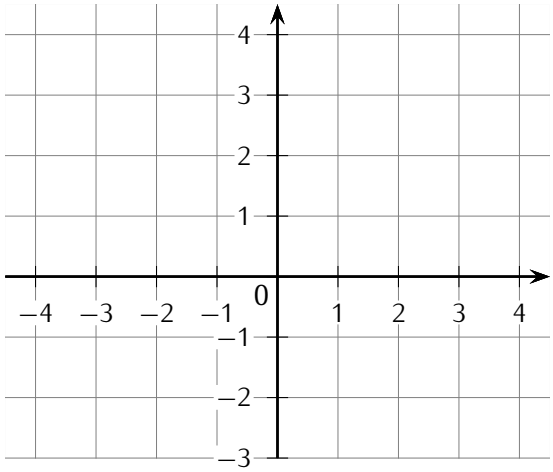

1. Place les points suivants dans le repère ci-contre :

$A(-1\ ;\ 3)$	$D(-1\ ;\ -1)$	$G(3\ ;\ -1)$
$B(0\ ;\ 2)$	$E(0\ ;\ 0)$	$H(1\ ;\ 1)$
$C(-1\ ;\ 1)$	$F(1\ ;\ -1)$	$I(1\ ;\ 3)$

2. Trace le polygone $ABCDEFGHI$.

www.talamidi.com تم تحميل هذا الملف من موقع تلاميذي

Exercice ⑤ (dans ton cahier)

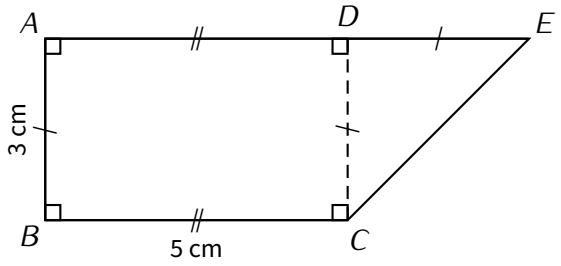

Calcule l'aire du quadrilatère $ABCE$:

Exercice ⑥ (dans ton cahier)

Calcule les expressions suivantes :

$A = (+4) + (-5)$ $B = (-11) + (+3) - (-7)$ $C = (-8) + (+3) - (+4)$ $D = (-5) - (+4)$
$E = (-6) + (-4)$ $F = (-7) - (+4) + (+6)$ $G = (+4) - (+6) - (-3)$ $H = (+32) - (+2) - (-10)$

Exercice ⑦ (sur ce TD)

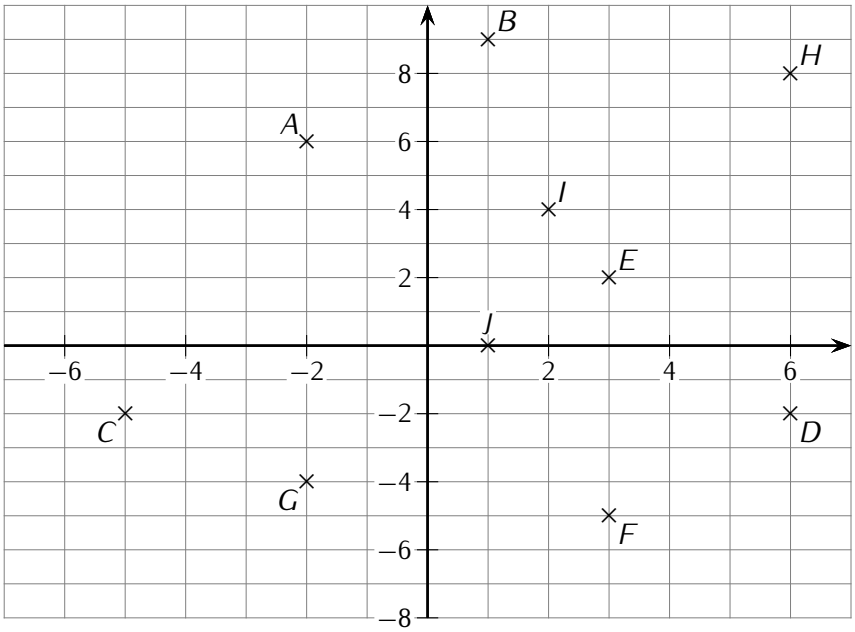

Donne les coordonnées de tous les points suivants :

A(..... ; .....)
B(..... ; .....)
C(..... ; .....)
D(..... ; .....)
E(..... ; .....)
F(..... ; .....)
G(..... ; .....)
H(..... ; .....)
I(..... ; .....)
J(..... ; .....)

Exercice ⑧ (sur ce TD)

Un lot de six stylos identiques coûte 8,10 €. Quel est le prix d'un stylo ?

.....

.....

Exercice ⑨ (sur ce TD)

Simon veut acheter deux livres *identiques*. Il a 12,27 € dans son porte-monnaie et il lui manque 3,25 € pour acheter ces livres. Quel est le prix d'un livre ?

.....

.....

.....

.....